Запишите примеры задач на умножение и их решения для каждого изображения.

1. 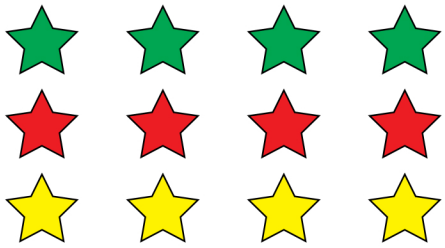

_____ x _____ = _____

2. 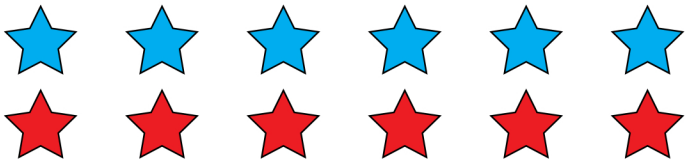

_____ x _____ = _____

3. 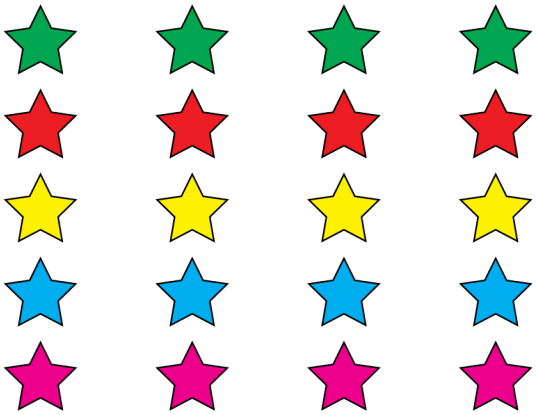

_____ x _____ = _____

4. 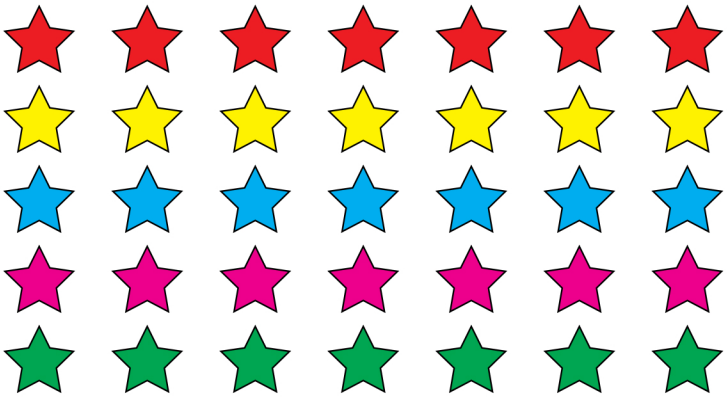

_____ x _____ = _____

© hand2mind, Inc.